بسمه تعالی

ردیف | نام ونام خانوادگی : | نام پدر : | آزمون ریاضی پایه ی پنجم دبستان | تاریخ :

۱ با توجه به عدد ۲۰۳۸۶۰۷۴۲۰۹ به پرسش های زیر پاسخ دهید .

الف) عدد را به حروف بنویسید. .....

ب) بیش ترین وکم ترین ارزش مکانی را کدام عددها دارند ؟ .....

ج) کدام رقم در مرتبه ی دهگان میلیون قرار دارد ؟ .....

۲ باقی مانده ی تقسیم ۴۲۹ بر ۳ مثل باقی مانده ی تقسیم .....است بر ۳ ، یعنی .....، پس ۴۲۹ بر ۳ بخش پذیر ..... .

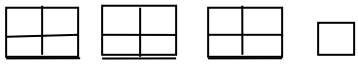

۳ کسر و عدد مخلوط مربوط به شکل را بنویسید .

کسر : ..... عدد مخلوط : .....

۴ کدام یک از عددهای زیر هم بر ۲ وهم بر ۳ و هم بر ۵ بخش پذیر هستند ؟

۵۷۰ ــ ۱۰۴۵ - ۲۳۰۰ - ۹۶۳۰ -

۵ مقایسه کنید ودر ☐ علامت مناسب بگذارید. یک سوم زاویه ی نیم صفحه ☐ زاویه ی ۶۰ درجه

۴۰/۳۸ ☐ ۴۰/۳۸۰۰ ۵۸° ۴۵° ☐ ۳´ ۹ $\frac{36}{6}$ ☐ ۶

۹۸/۰۳ ☐ ۹۸/۳۰ ۶ $\frac{3}{10}$ ☐ ۶/۳ ۳/۷۵ متر ☐ ۳۷۵ سانتی متر

۴ دو سوم ۱۲ تا یعنی ..... تا (با رسم شکل)

۵ در جای خالی عدد یا کلمه ای مناسب بنویسید .

فاصله ی بین شهرها را با وسیله ای به نام ..... و با واحد ..... اندازه گیری می کنند .

به یک سوم ..... می گویند . ۰/۶ هکتار برابر ..... متر مربع می باشد .

کیلو مترمربع مساحت مربعی است به ضلع ..... متر. گسترده ی چهار وجهی منتظم از .... مثلث ..... درست شده.

۶ رضا سه پنجم از کتاب خود را خوانده است .او چند درصد از کتاب را خوانده است ؟

۷ زمینی است به شکل مثلث که قاعده ی آن ۸۰۰ متر وارتفاع آن ۵۰۰ متر می باشد . مساحت آن چند هکتار است ؟

اگر از هر هکتار ۵۸۰ کیلو گرم محصول برداشت شود محصول کل زمین چه قدر است ؟

۸ علی ساعت ۳۵´ ۴۰´ ۷ صبح از منزل خارج و پس از ۵۰´ ۴۲´ ۳ به منزل برگشت .او در چه ساعتی به منزل بر گشت ؟

جزوه سیتی

www.jozvehcity.ir

۹	با حروف ورقم بنویسید . چهل وسه وهفده هزارم ..... ، ۴/۰۳	
10	با توجه به شکل اندازه ی زاویه ی(د ج ب) را به دست آورید . (راه حل را بنویسید .) د ۴۲ ب ج الف	
۱۱	قرینه ی شکل را نسبت به خط (ک ز) رسم کنید . ز ک	
۱۲	قیمت یک جلد کتاب ۲۴۰۰ تومان است.آن ر ا با ۲۵ درصد تخفیف خریدیم.چند تومان برای خریدآن پرداختیم؟	
۱۳	در یک جعبه به حجم ۷۲۰ سانتی متر مکعب چند قوطی به ابعاد ۵ و۳ و ۲ سانتی مترجای می گیرد ؟	
۱۴	$\frac{3}{5}$ از $\frac{1}{2}$ دور یک باغچه را سیم خاردار کشیده اند . چند درصد از دور آن را سیم خاردار کشیده اند ؟	
۱۵	محیط مثلثی $\frac{2}{5}$ ٦ متر است اگر طول دو ضلع آن $\frac{1}{2}$ ۳ و $\frac{1}{2}$ ۲ متر باشد، اندازه ضلع سوم آن چه قدر است؟	
۱۶	احمد با دوستش دور میدانی به شکل دایره که شعاع آن ۵۰ متر می باشد سه دور دویدند . آن ها چند متر دویده اند ؟	
۱۷	در داخل □ عدد مناسب بنویسید . $\frac{\square}{7} = ٥\frac{3}{7}$ $\quad \square = \frac{\square}{2} = \frac{36}{6}$ $\quad \frac{\square}{9} = ٧$	

موفق سر بلند باشید /پورکانی

جزوه سیتی